簡単・高齢者向け！脳トレ＆クイズ　No.1

サイコロの足し算・引き算

問題

サイコロの目を計算してください。

1 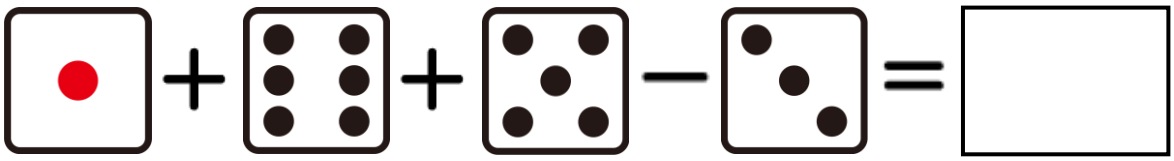

2 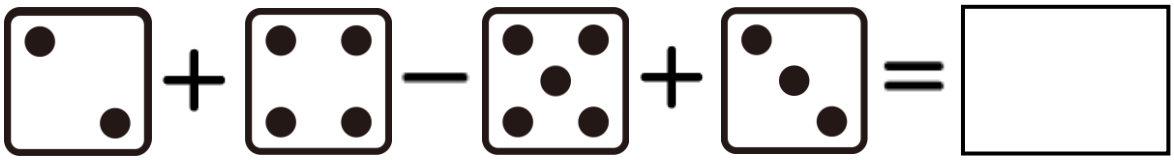

3 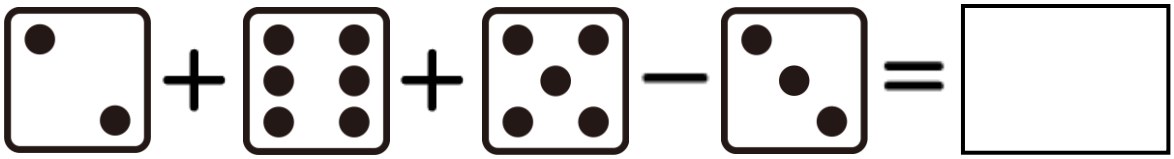

4 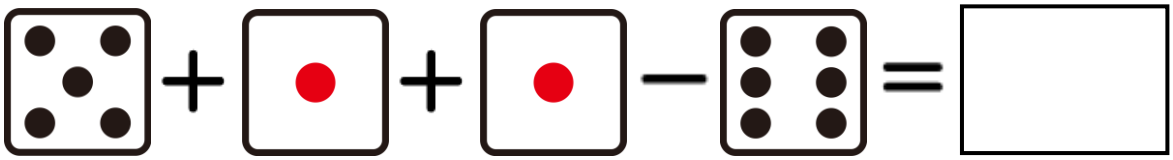

5 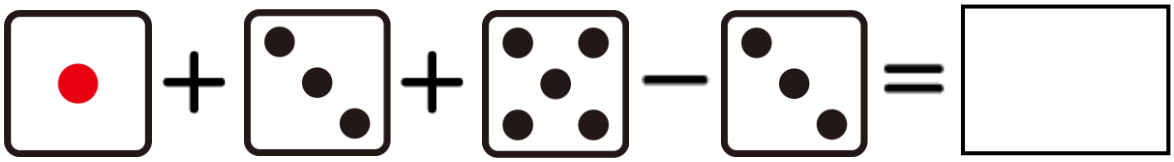

MY介護の広場