# サイコロの足し算・引き算

## 問題

サイコロの目を計算してください。

1 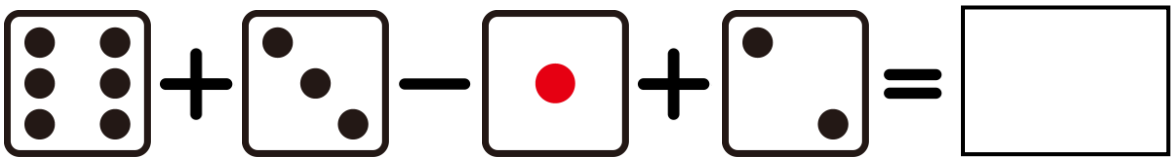

2 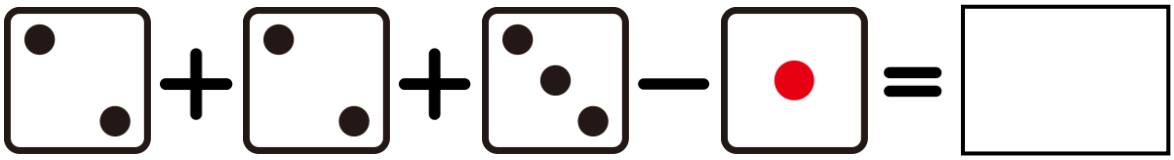

3 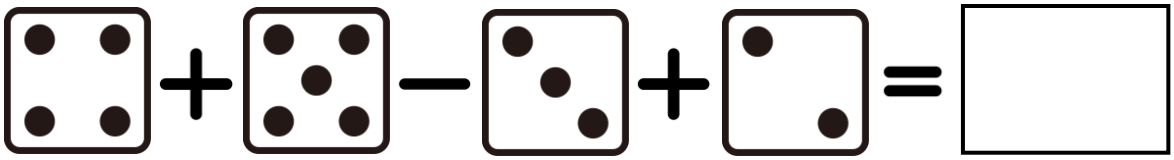

4 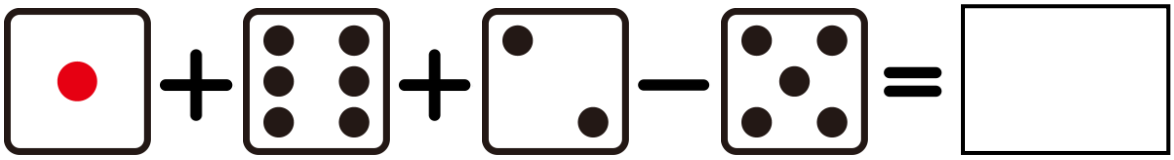

5 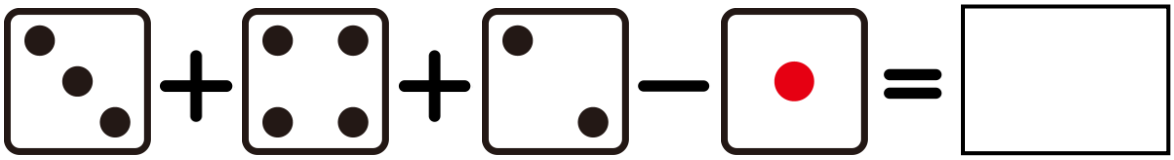